# のこり半分は？

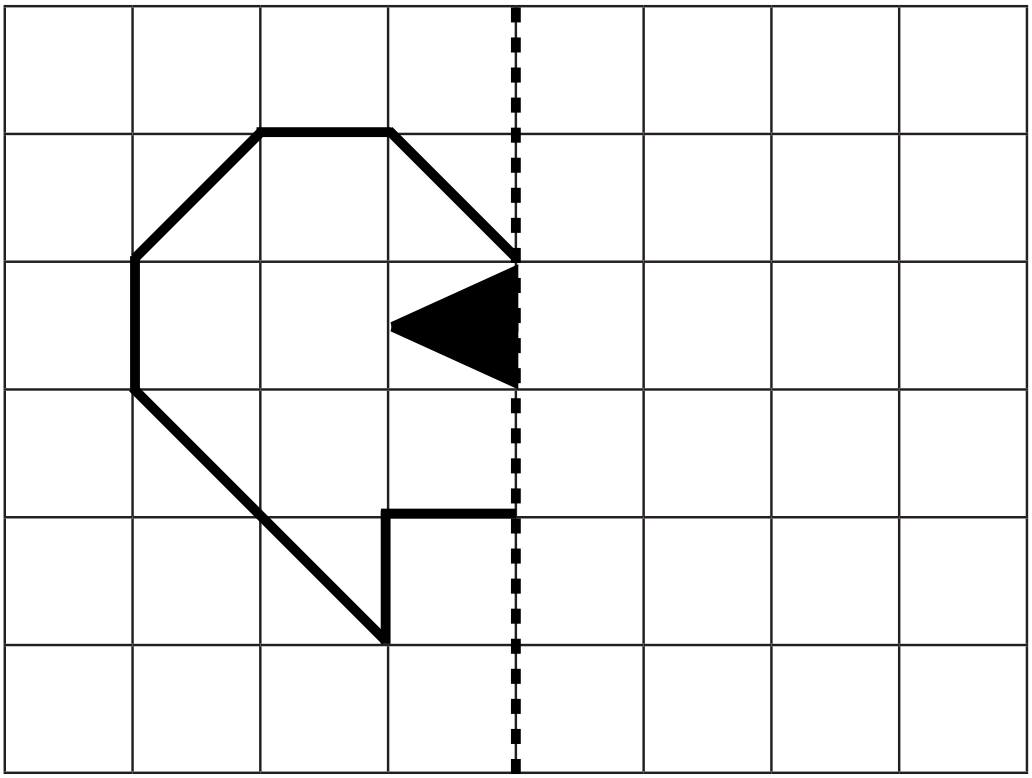

３年生の作った問題

まん中の点線で、かがみあわせになるように、のこり半分をかきましょう。

©花まる学習会
全ての問題の著作権は花まる学習会に属します。無断転載は禁止します。

# のこり半分は？　解答

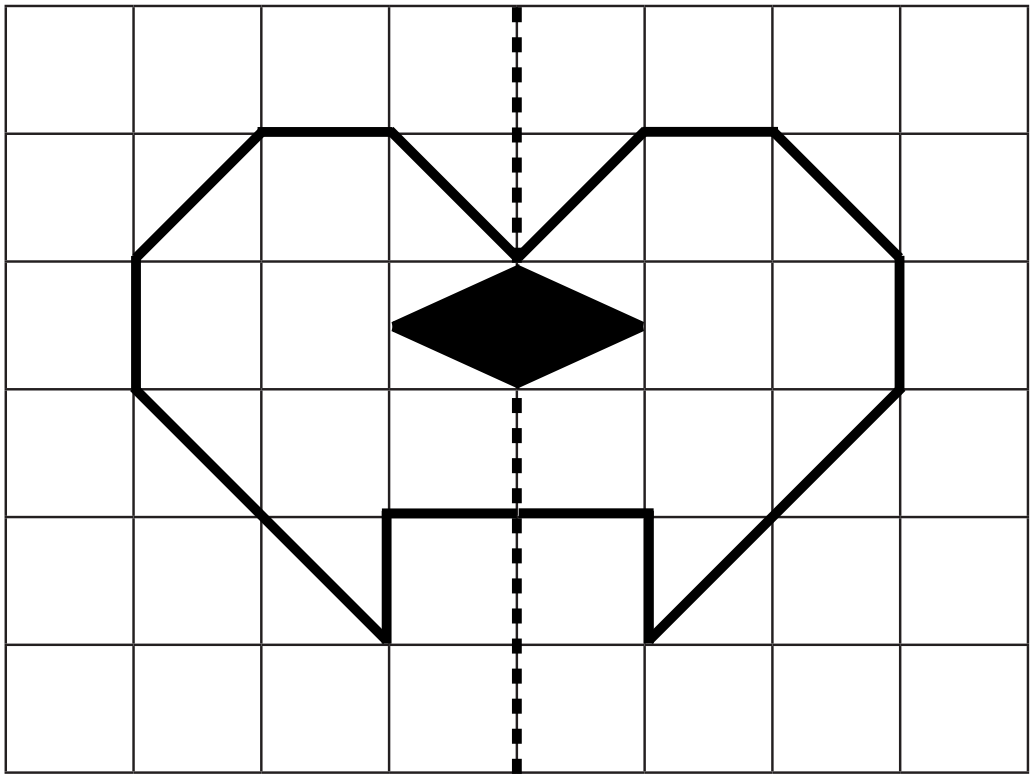

３年生の作った問題

まん中の点線で、かがみあわせになるように、のこり半分をかきましょう。

©花まる学習会
全ての問題の著作権は花まる学習会に属します。無断転載は禁止します。

ＮＯ　282　　分野　平面図形　　初級 中級 上級

# ましかくさがし

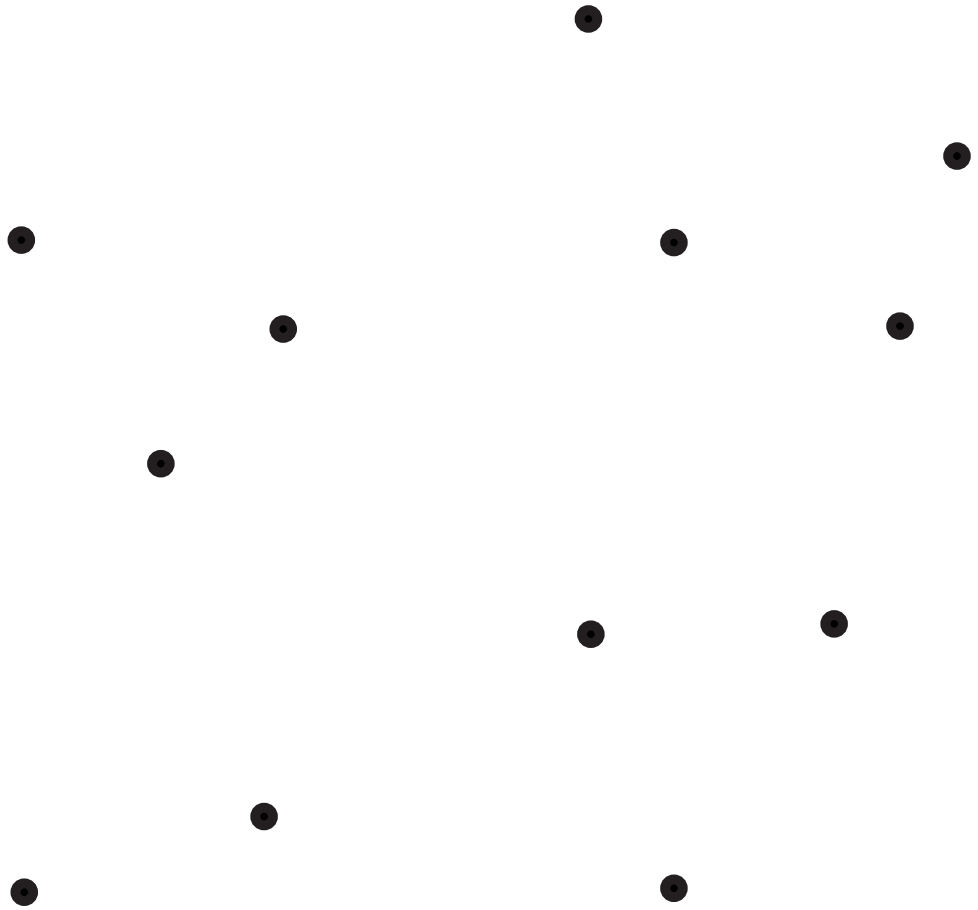

６年生の作った問題

点(てん)をつないで真四角(ましかく)（正方形(せいほうけい)）を２つみつけましょう。

©花まる学習会
全ての問題の著作権は花まる学習会に属します。無断転載は禁止します。

# ましかくさがし　解答

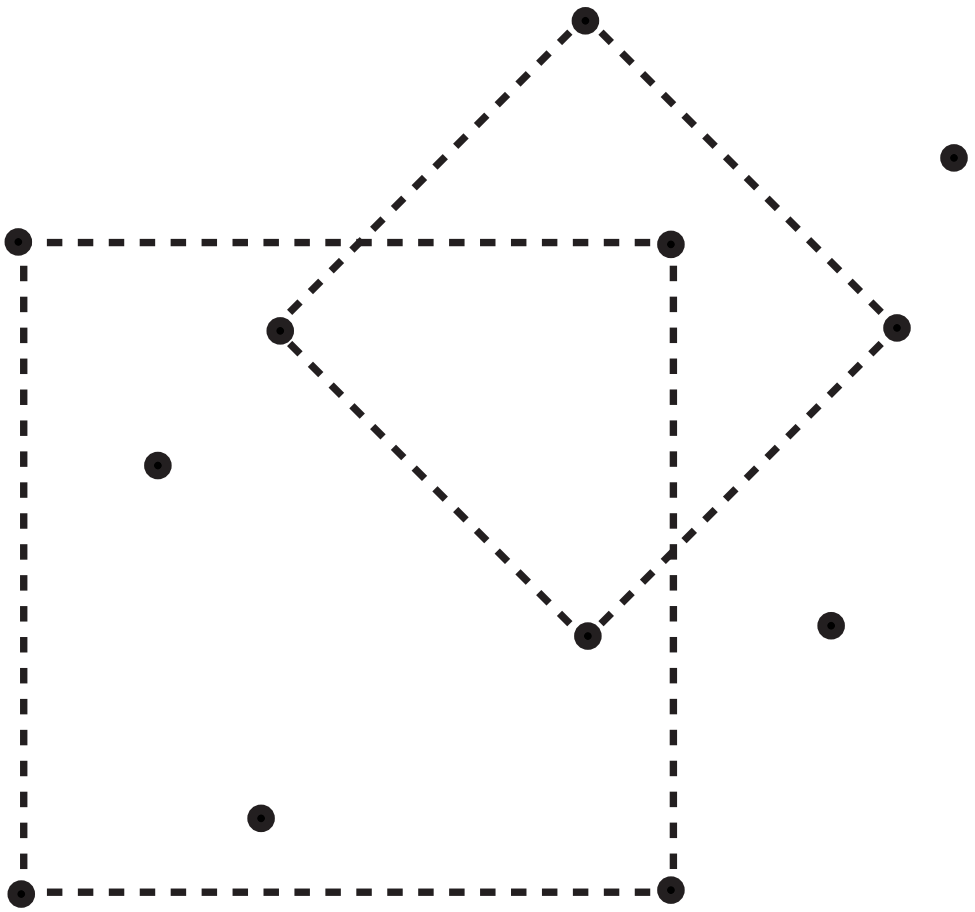

６年生の作った問題

点（てん）をつないで真四角（ましかく）（正方形（せいほうけい））を２つみつけましょう。

©花まる学習会
全ての問題の著作権は花まる学習会に属します。無断転載は禁止します。