ナンバーブリッジ

４年生の作った問題

ナンバーブリッジをといてみよう！

1	5	1
3	6	3
2	1	2

©花まる学習会
全ての問題の著作権は花まる学習会に属します。無断転載は禁止します。

ナンバーブリッジ　解答

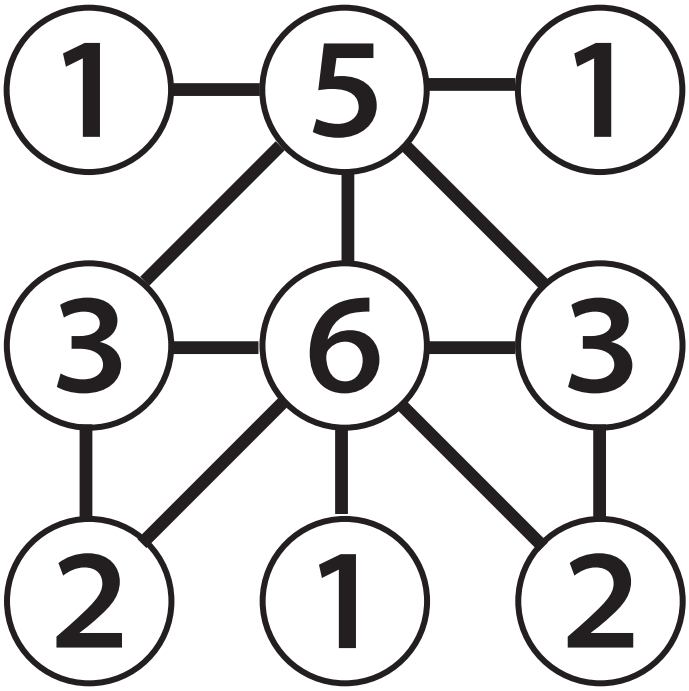

４年生の作った問題

ナンバーブリッジをといてみよう！

©花まる学習会
全ての問題の著作権は花まる学習会に属します。無断転載は禁止します。

ナンバーブリッジ

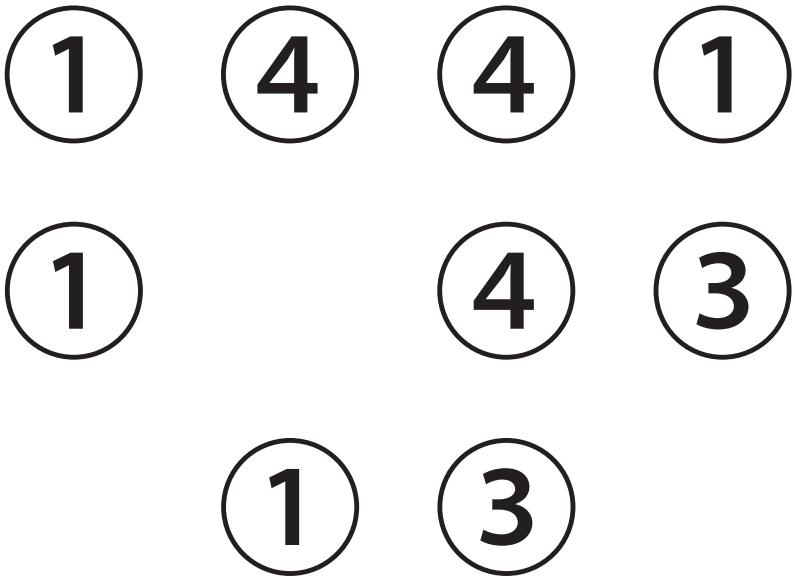

４年生の作った問題

ナンバーブリッジをといてみよう！
つなげるのは一番近(いちばんちか)い、たて・横(よこ)・ななめだけです。

©花まる学習会
全ての問題の著作権は花まる学習会に属します。無断転載は禁止します。

ナンバーブリッジ　解答

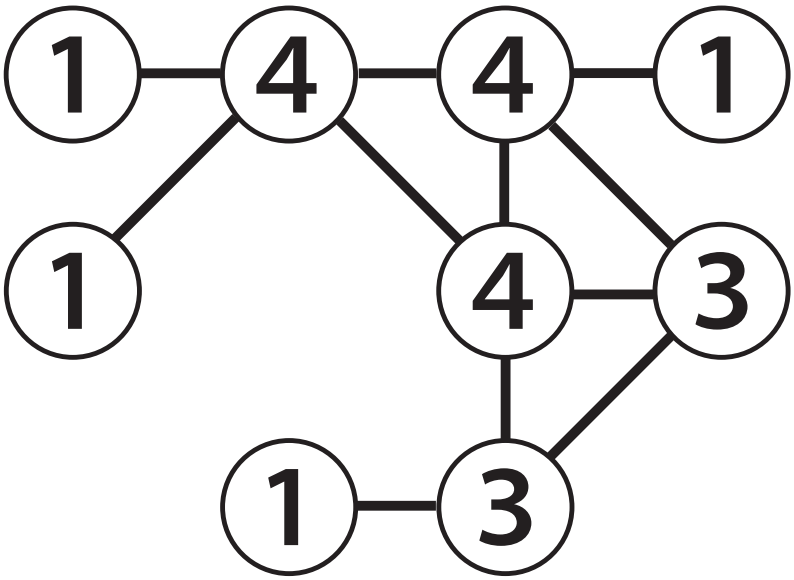

４年生の作った問題

ナンバーブリッジをといてみよう！
つなげるのは一番近(いちばんちか)い、たて・横(よこ)・ななめだけです。

©花まる学習会
全ての問題の著作権は花まる学習会に属します。無断転載は禁止します。

ナンバーブリッジ

３年生の作った問題

ナンバーブリッジをといてみよう！

③	②	③
④	④	②
①	②	③

©花まる学習会
全ての問題の著作権は花まる学習会に属します。無断転載は禁止します。

ナンバーブリッジ　解答

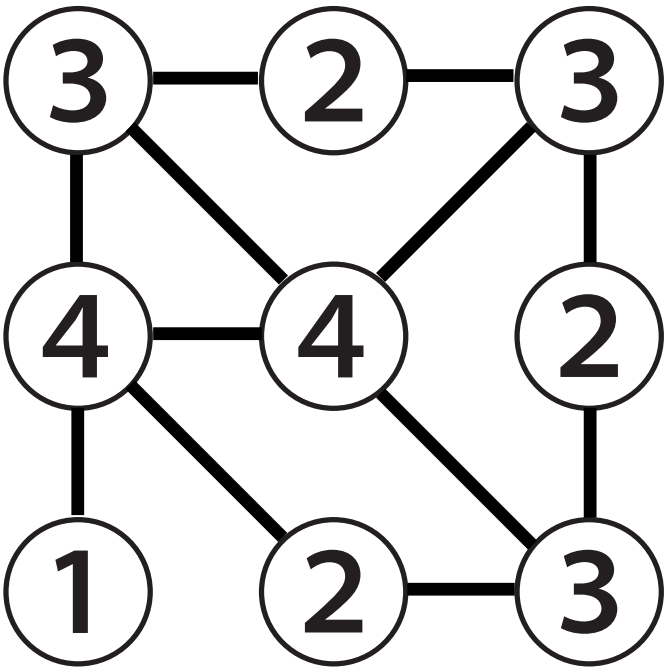

３年生の作った問題

ナンバーブリッジをといてみよう！

©花まる学習会
全ての問題の著作権は花まる学習会に属します。無断転載は禁止します。

ナンバーブリッジ

３年生の作った問題

ナンバーブリッジをといてみよう！

③	②	③
①	④	①
①	①	②

©花まる学習会
全ての問題の著作権は花まる学習会に属します。無断転載は禁止します。

ナンバーブリッジ　解答

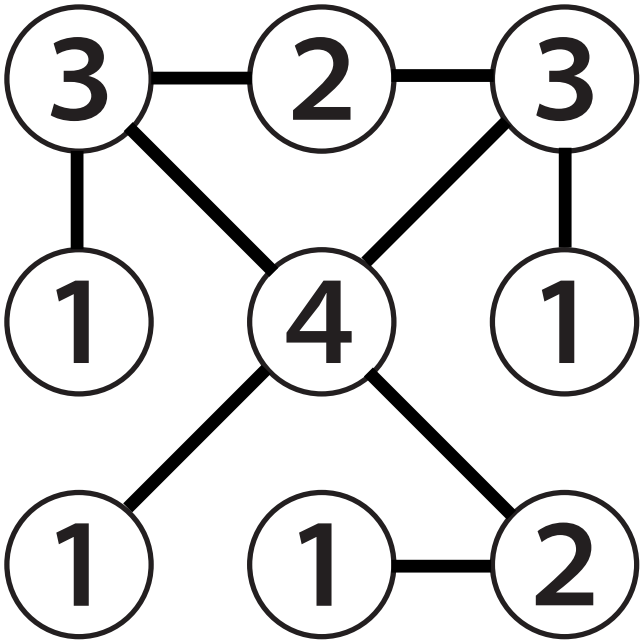

３年生の作った問題

ナンバーブリッジをといてみよう！

©花まる学習会
全ての問題の著作権は花まる学習会に属します。無断転載は禁止します。